拡大図と縮図１

（拡大図・縮図の作図）

年　　組　名前（　　）

下の三角形の右に2倍に拡大した三角形をかきましょう。

（１）

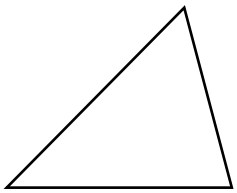

（2）

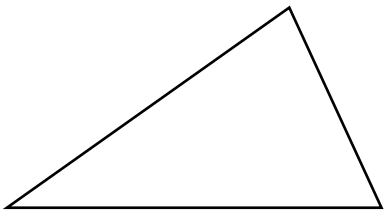

下の三角形の右に $\frac{1}{2}$ の縮図をかきましょう。

（3）

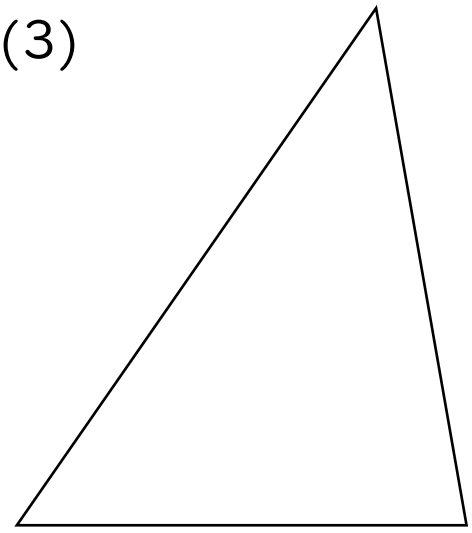

学習プリント無料ダウンロードの ぷりんと365 https://www.print365.net

拡大図と縮図１

（拡大図・縮図の作図）

年　　組　名前（　　）

下の三角形の右に2倍に拡大した三角形をかきましょう。

（１）

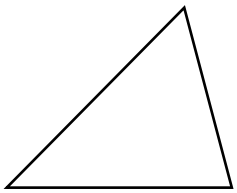

（2）

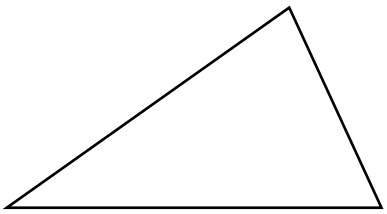

下の三角形の右に $\frac{1}{2}$ の縮図をかきましょう。

（3）

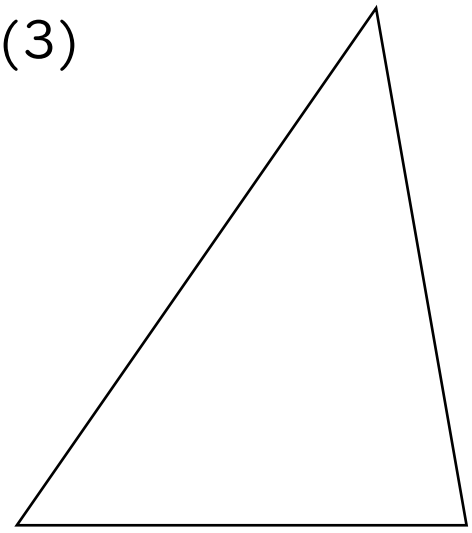