# いろいろな四角形2

（台形と平行四辺形）

年　　組　名前（　　）

（1）

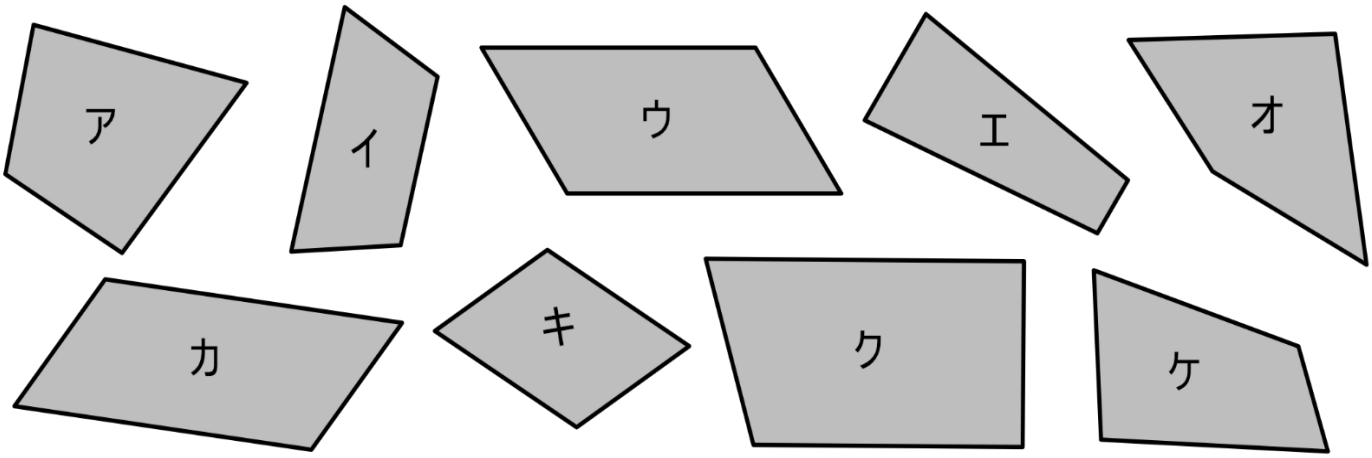

下の四角形のうち，台形と平行四辺形はどれですか。

台形（　　）平行四辺形（　　）

（2）方がんを使って，平行四辺形を3つかきましょう。

（3）下の2本の平行な直線を使って，台形を3つかきましょう。

学習プリント無料ダウンロードの ぷりんと365 https://www.print365.net

# いろいろな四角形2

（台形と平行四辺形）

年　　組　名前（　　）

（1）

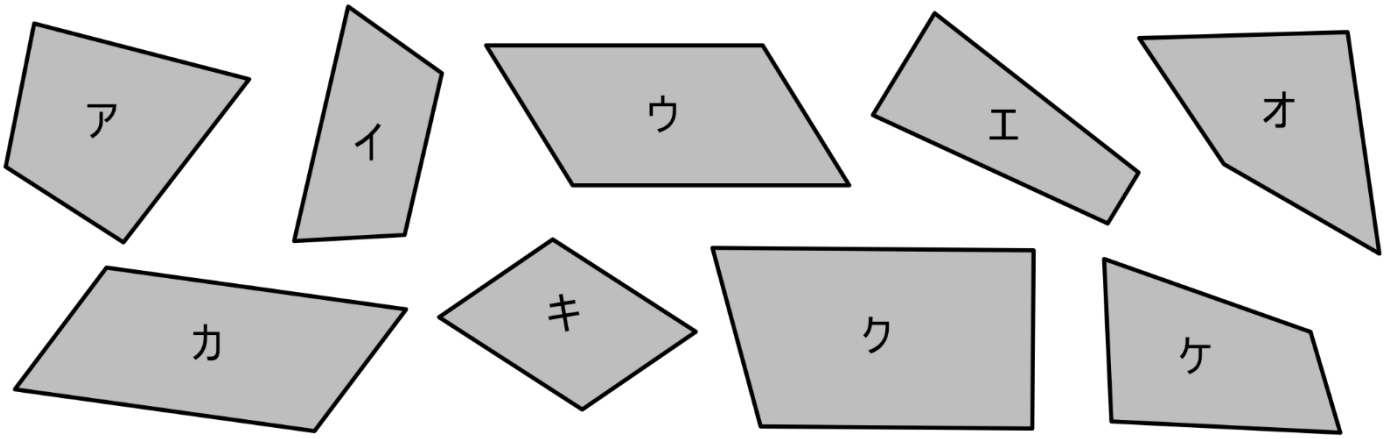

下の四角形のうち，台形と平行四辺形はどれですか。

台形（　イ，エ，ク　）平行四辺形（　ウ，カ，キ　）

（2）

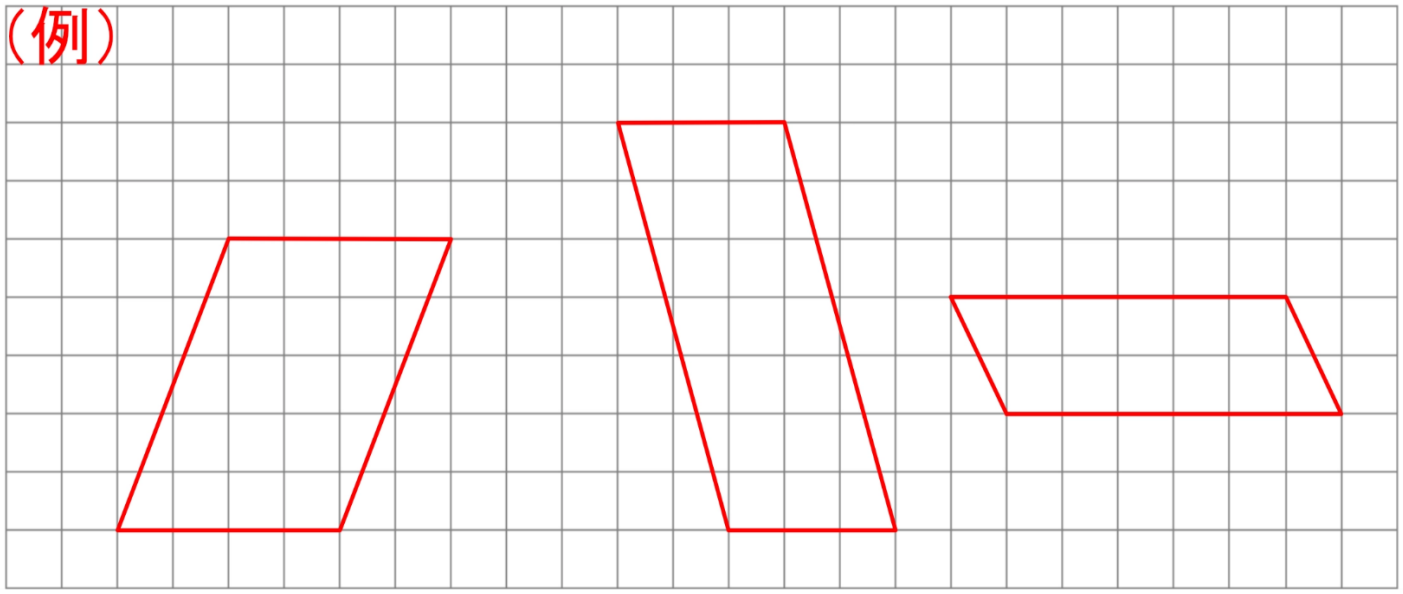

方がんを使って，平行四辺形を3つかきましょう。

（3）

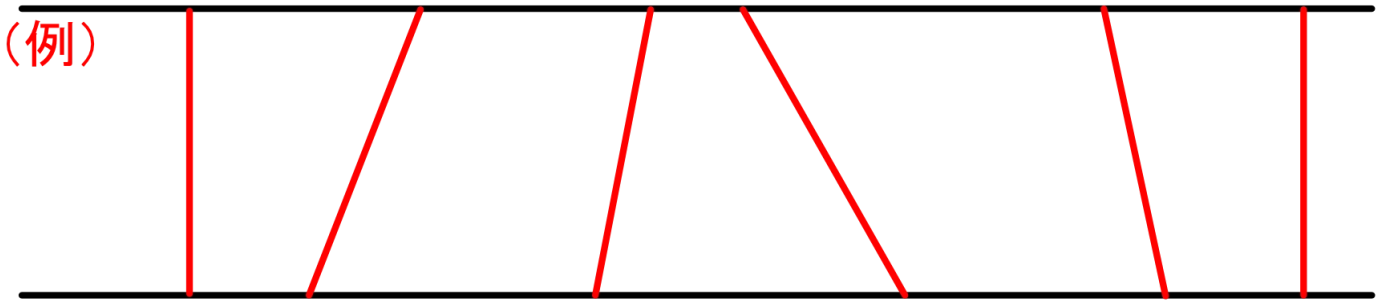

下の2本の平行な直線を使って，台形を3つかきましょう。

学習プリント無料ダウンロードの ぷりんと365 https://www.print365.net