分数の表し方9

年　組 名前（　　）

次の長さの分だけ色をぬりましょう。

(1)

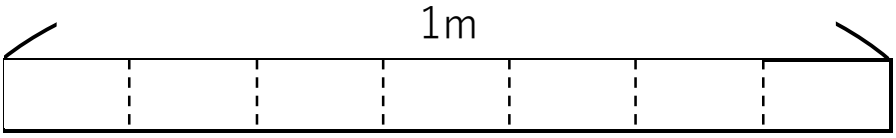

$\frac{6}{7}$m

(2)

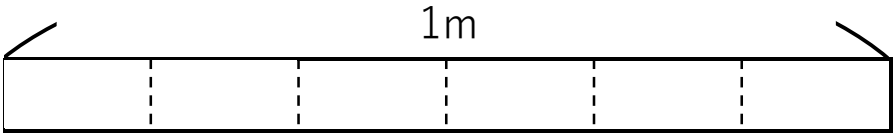

$\frac{2}{6}$m

(3)

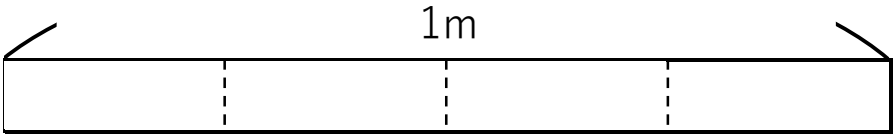

$\frac{3}{4}$m

(4)

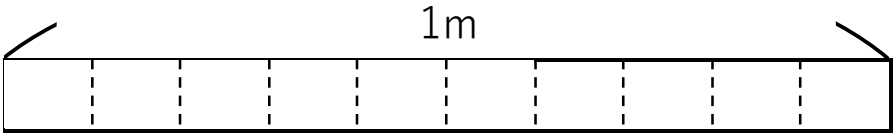

$\frac{6}{10}$m

(5)

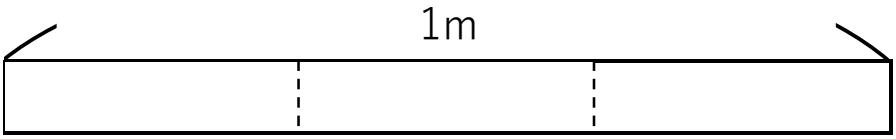

$\frac{2}{3}$m

色をぬった長さは何mでしょう。分数で書きましょう。

(6)

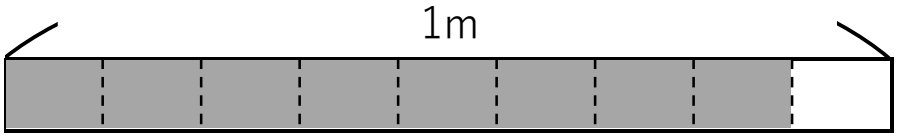

（　　m）

(7)

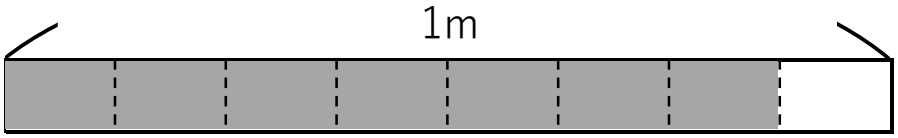

（　　m）

(8)

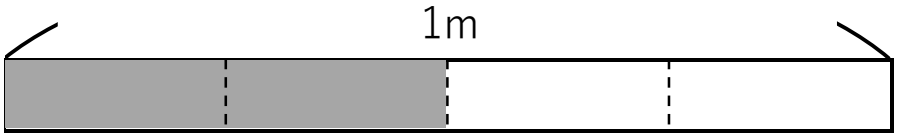

（　　m）

(9)

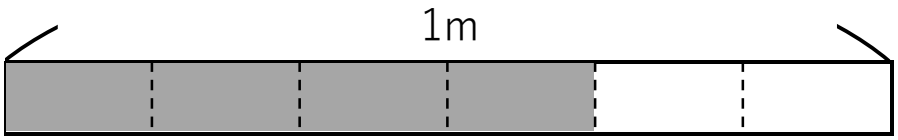

（　　m）

(10)

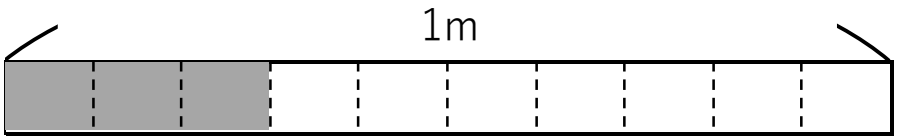

（　　m）

学習プリント無料ダウンロードの ぷりんと365 https://www.print365.net

分数の表し方9

年　組 名前（　　）

次の長さの分だけ色をぬりましょう。

(1)

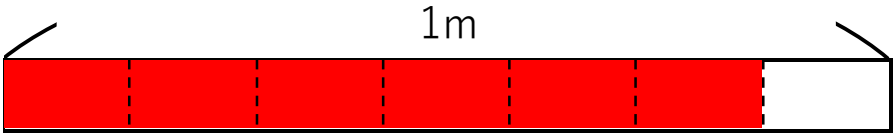

$\frac{6}{7}$m

(2)

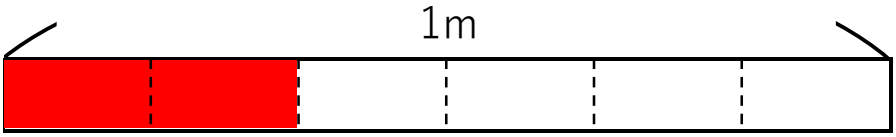

$\frac{2}{6}$m

(3)

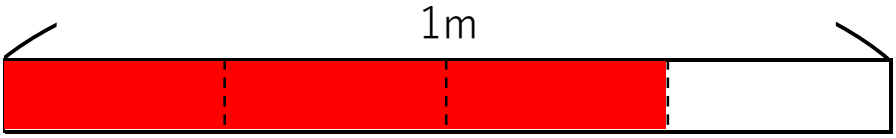

$\frac{3}{4}$m

(4)

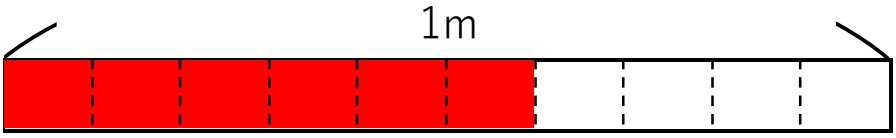

$\frac{6}{10}$m

(5)

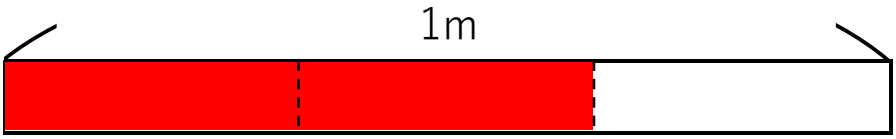

$\frac{2}{3}$m

色をぬった長さは何mでしょう。分数で書きましょう。

(6)

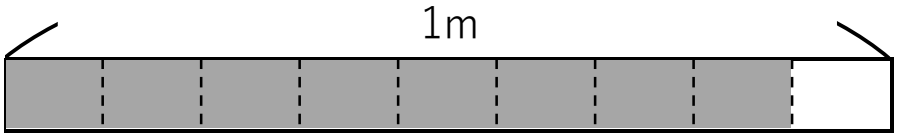

（$\frac{8}{9}$m）

(7)

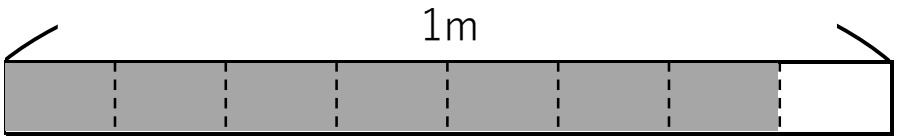

（$\frac{7}{8}$m）

(8)

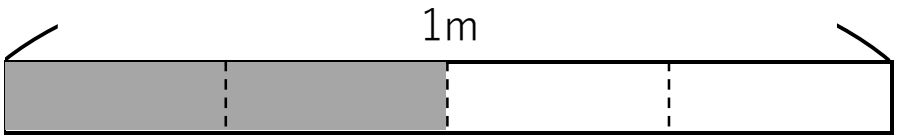

（$\frac{2}{4}$m）

(9)

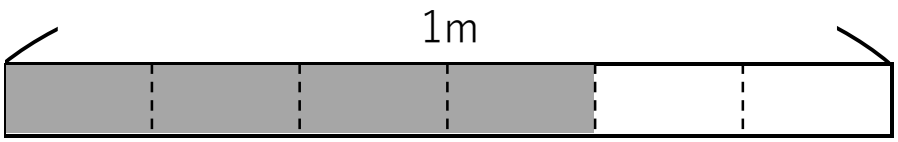

（$\frac{4}{6}$m）

(10)

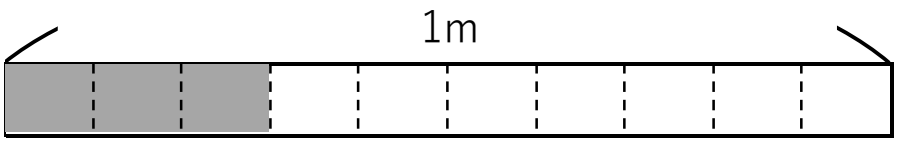

（$\frac{3}{10}$m）

学習プリント無料ダウンロードの ぷりんと365 https://www.print365.net