三角形と四角形4

（三角形・四角形の分別と作図）

年　　組　名前（　　）

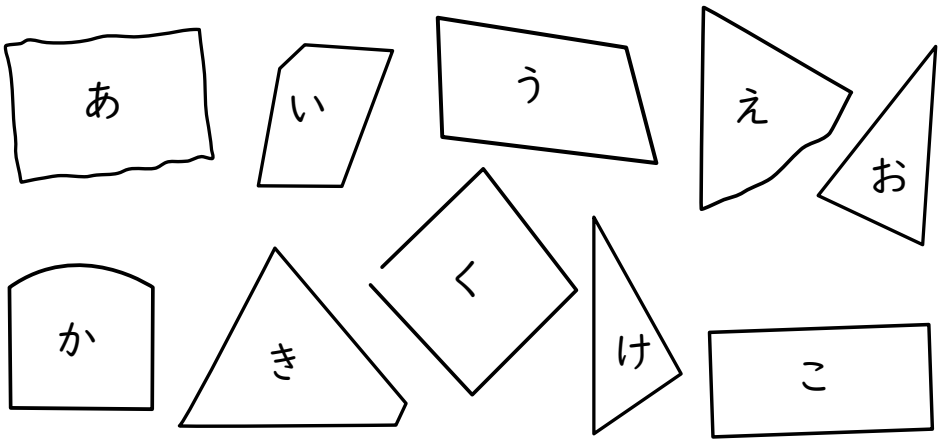

三角形と 四角形を見つけ，きごうを 書きましょう。

三角形

（　　）

四角形

（　　）

2つの へんを かきたして，三角形を かきましょう。

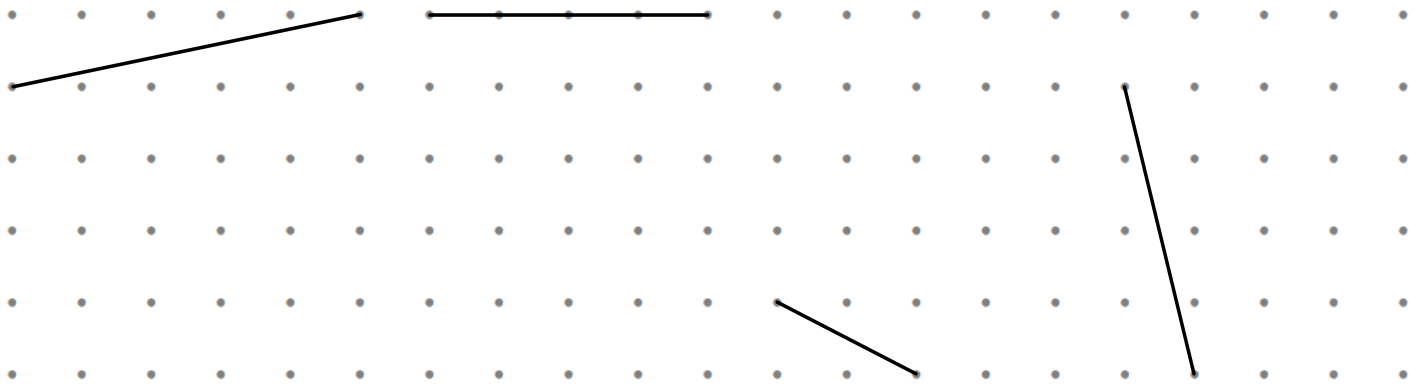

3つの へんを かきたして，四角形を かきましょう。

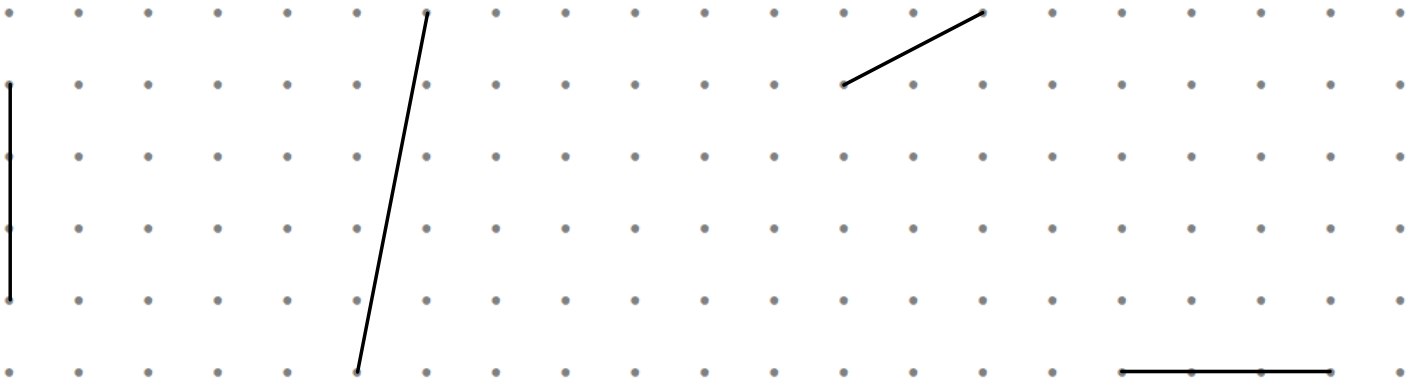

学習プリント無料ダウンロードの ぷりんと365 https://www.print365.net

三角形と四角形4

（三角形・四角形の分別と作図）

年　　組　名前（　　）

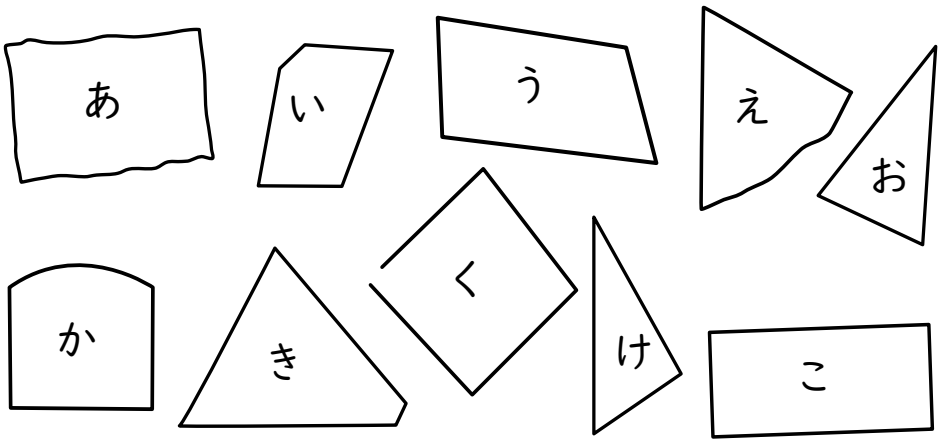

三角形と 四角形を見つけ，きごうを 書きましょう。

三角形

（　お，け　）

四角形

（　う，き，こ　）

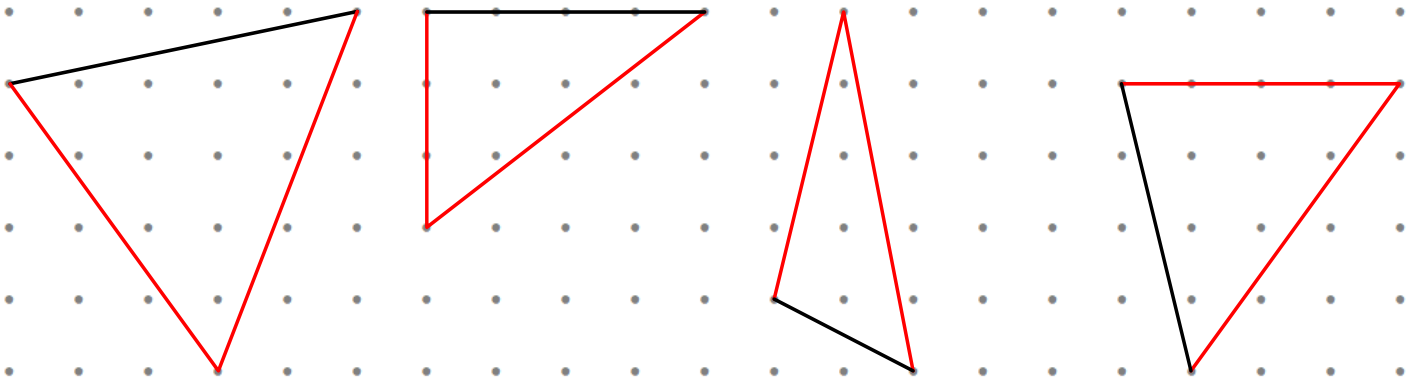

2つの へんを かきたして，三角形を かきましょう。

（れい）

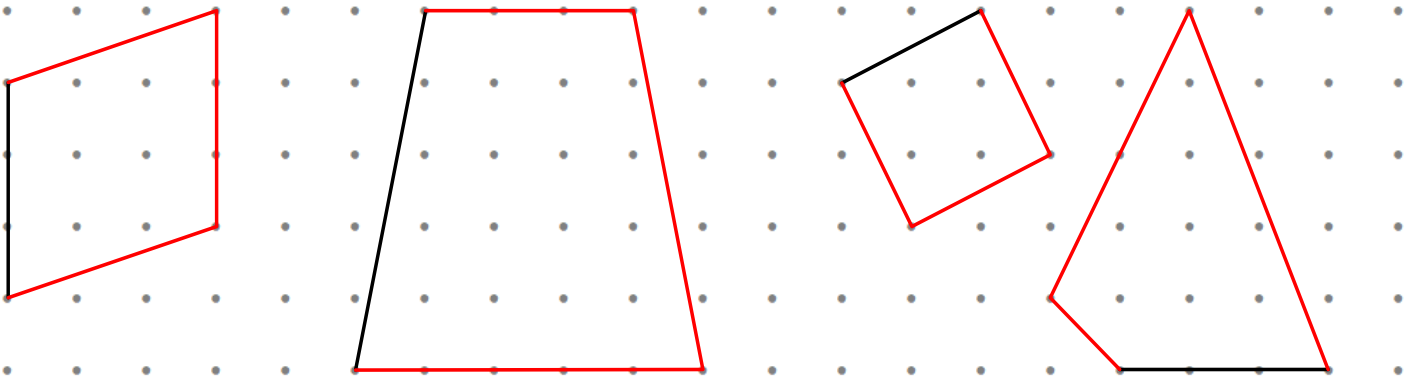

3つの へんを かきたして，四角形を かきましょう。

（れい）

学習プリント無料ダウンロードの ぷりんと365 https://www.print365.net