たしざん2

（10までのたし算 絵から式をたてる 増加

ねん　くみ　なまえ（　　）

えを みて しきに かきましょう。

(1)

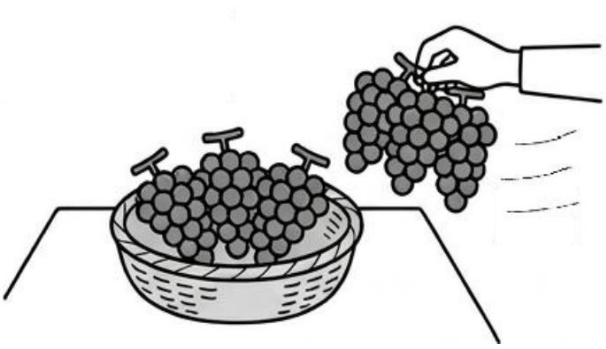

しき

(2)

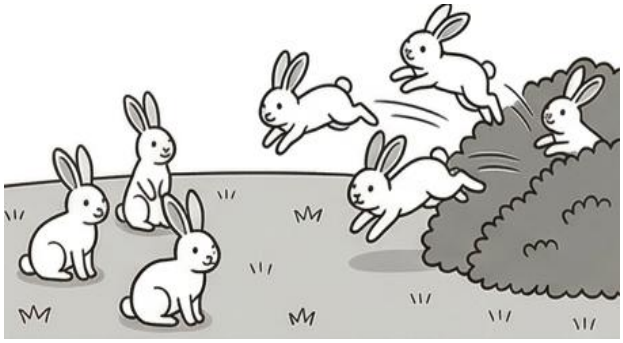

しき

(3)

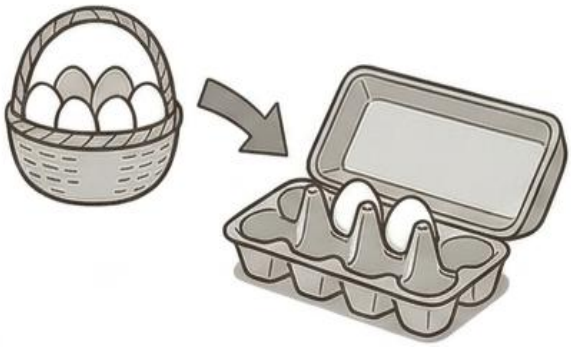

しき

(4)

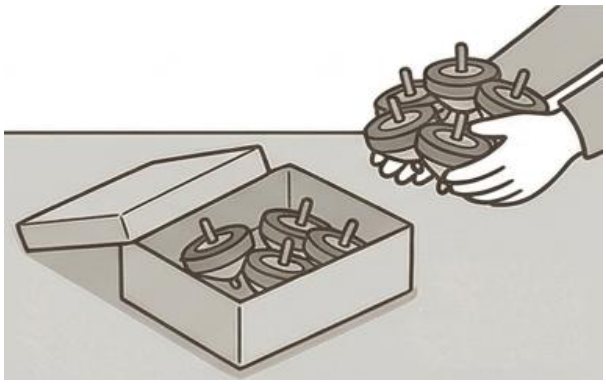

しき

(5)

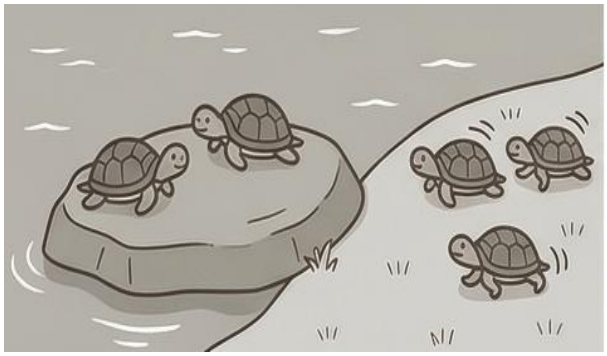

しき

(6)

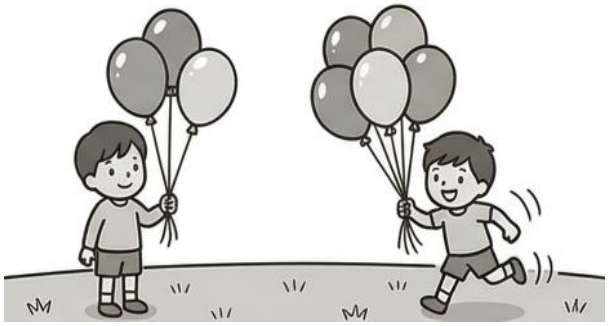

しき

学習プリント無料ダウンロードは ぷりんと365 https://www.print365.net

たしざん2

（10までのたし算 絵から式をたてる 増加

ねん　くみ　なまえ（　　）

えを　みて　しきに　かきましょう。

(1)

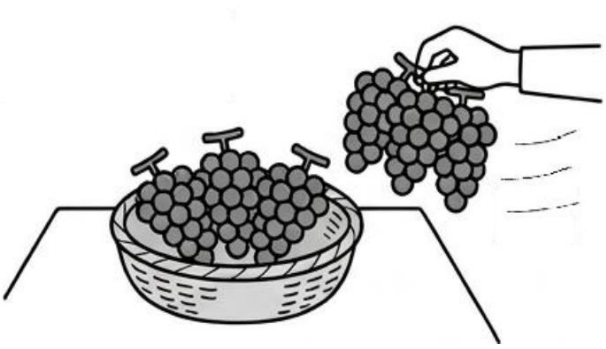

しき　3+3=6

(2)

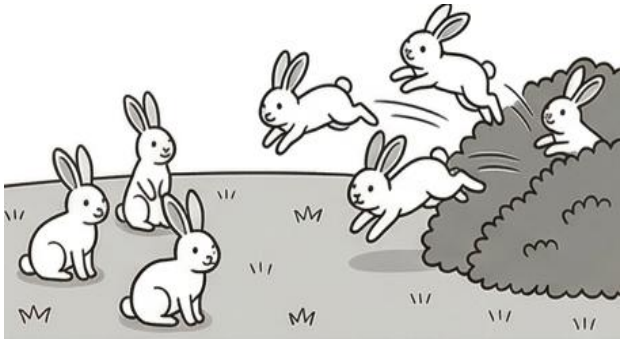

しき　3+4=7

(3)

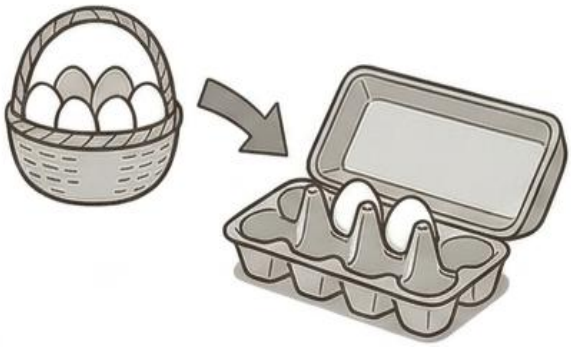

しき　2+6=8

(4)

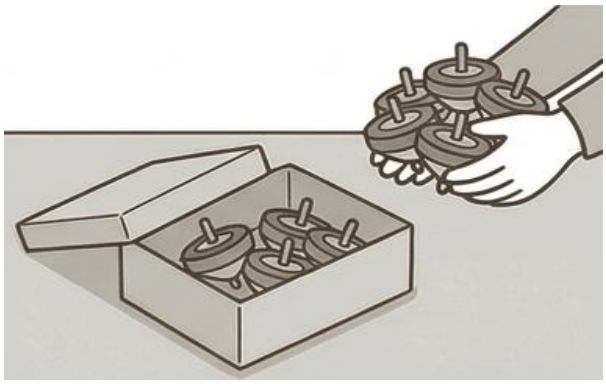

しき　4+5=9

(5)

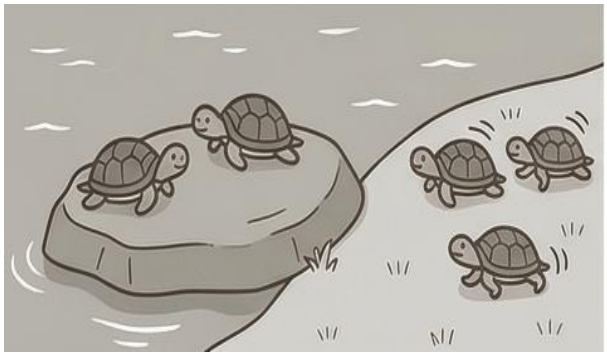

しき　2+3=5

(6)

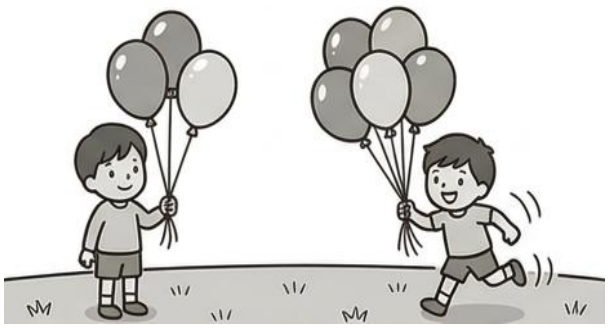

しき　3+5=8

学習プリント無料ダウンロードは ぷりんと365 https://www.print365.net