たしざん3

（10までのたし算 絵から式をたてる）

ねん　くみ　なまえ（　　）

えを みて しきに かきましょう。

(1)

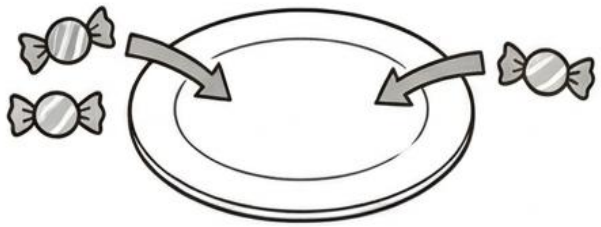

しき

(2)

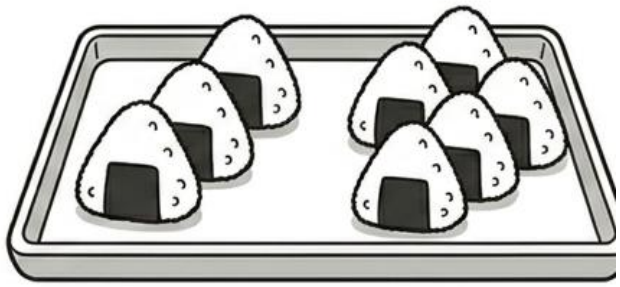

しき

(3)

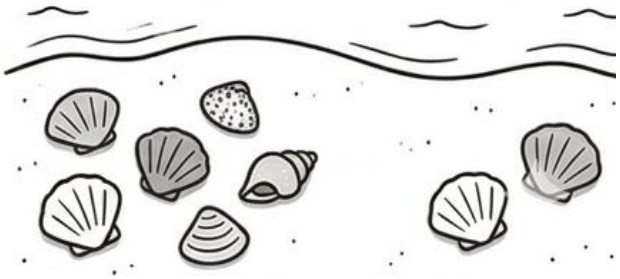

しき

(4)

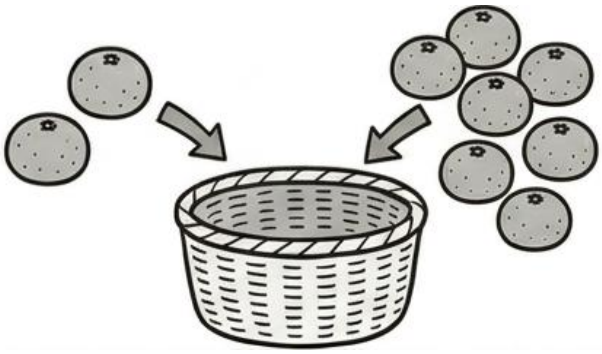

しき

(5)

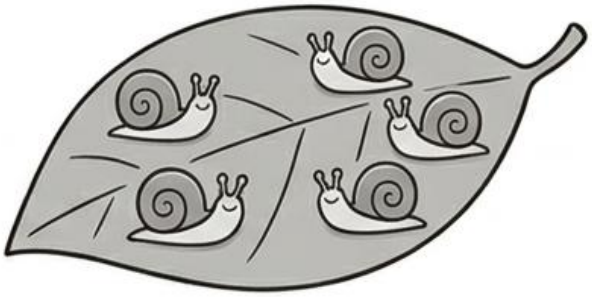

しき

(6)

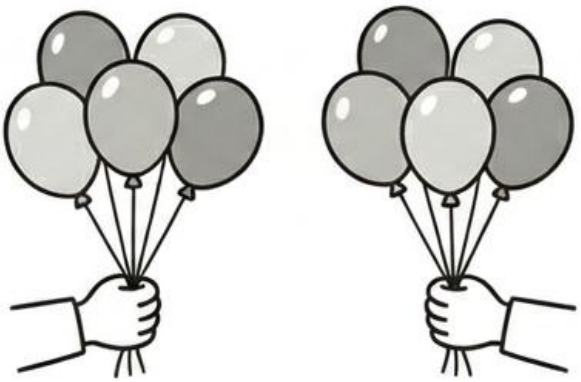

しき

学習プリント無料ダウンロードは ぷりんと365 https://www.print365.net

たしざん3

（10までのたし算 絵から式をたてる）

ねん　くみ　なまえ（　　）

えを　みて　しきに　かきましょう。

(1)

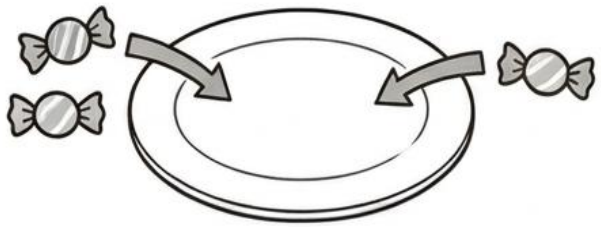

しき　2+1=3

(4)

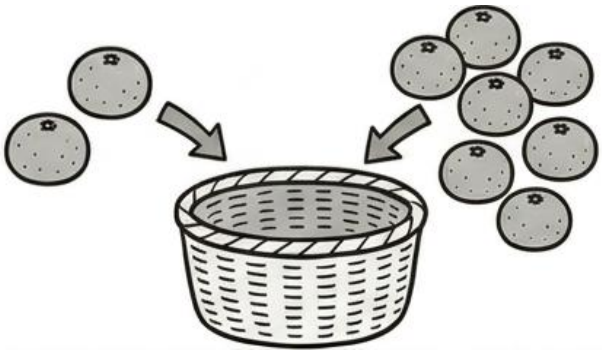

しき　2+7=9

(2)

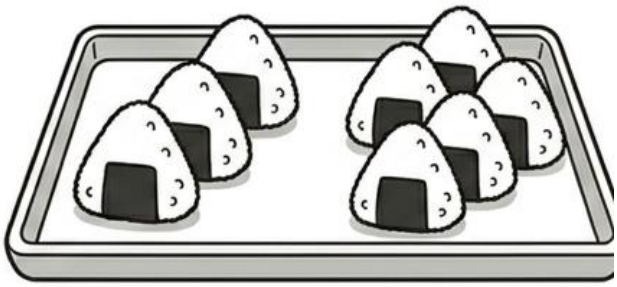

しき　3+5=8

(5)

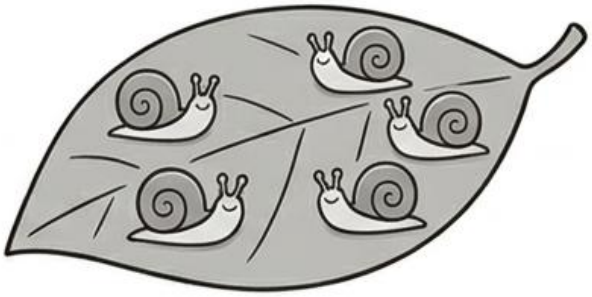

しき　2+3=5

(3)

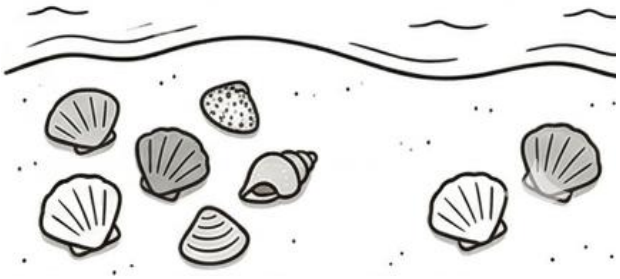

しき　6+2=8

(6)

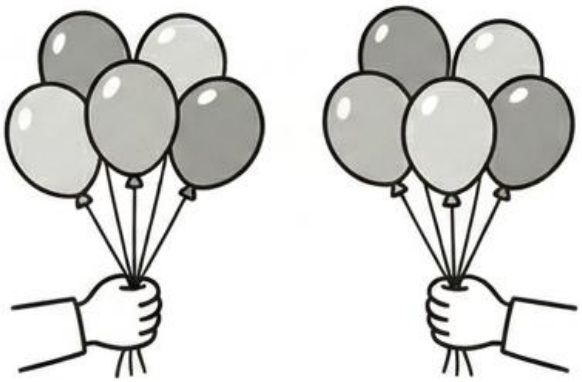

しき　5+5=10

学習プリント無料ダウンロードは ぷりんと365 https://www.print365.net