たしざん2

（10までのたし算 絵から式をたてる）

ねん　くみ　なまえ（　　）

えを みて しきに かきましょう。

(1)

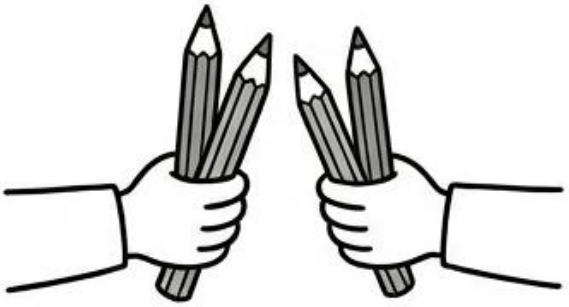

しき

(2)

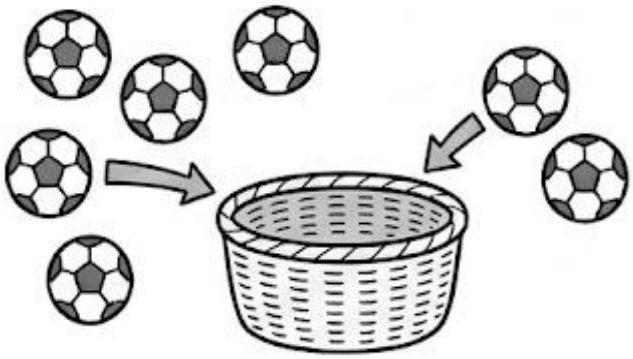

しき

(3)

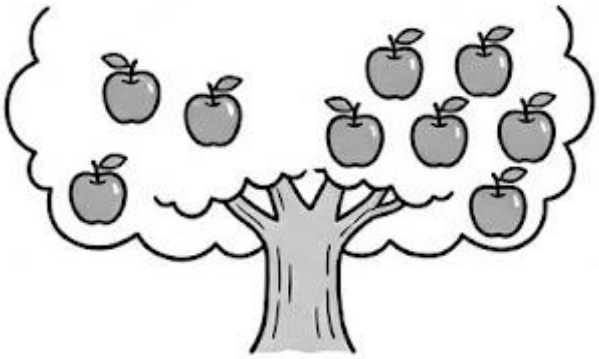

しき

(4)

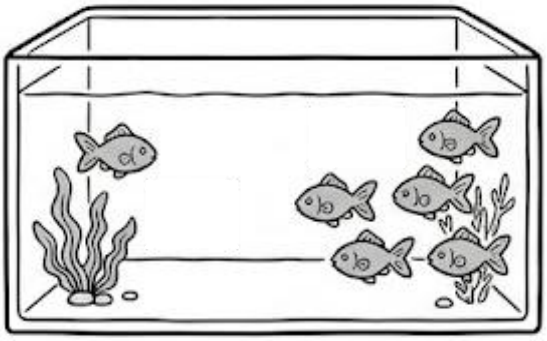

しき

(5)

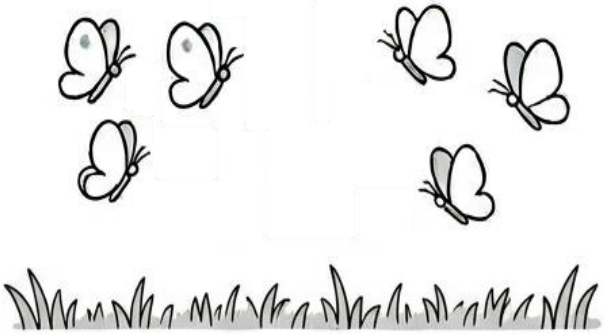

しき

(6)

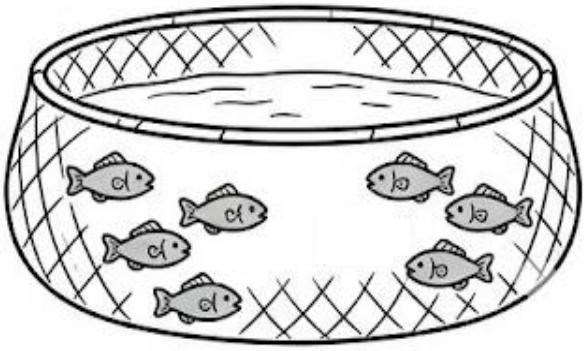

しき

学習プリント無料ダウンロードは ぷりんと365 https://www.print365.net

たしざん2

（10までのたし算 絵から式をたてる）

ねん　くみ　なまえ（　　）

えを　みて　しきに　かきましょう。

(1)

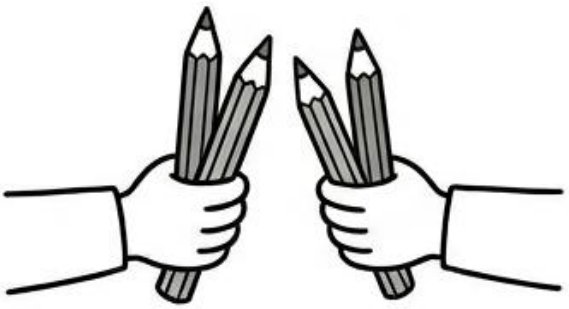

しき　2+2=4

(4)

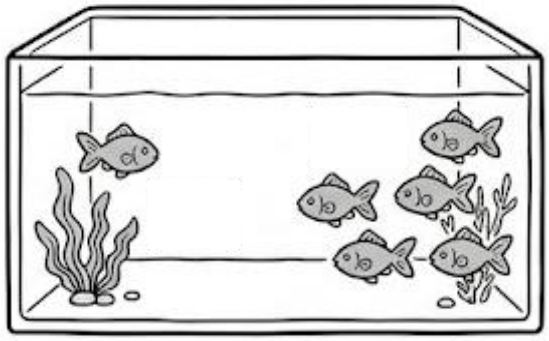

しき　1+5=6

(2)

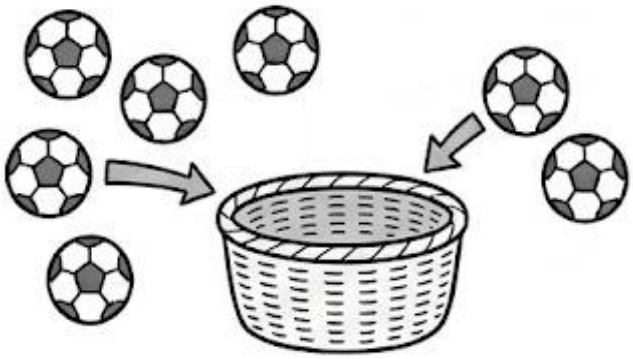

しき　5+2=7

(5)

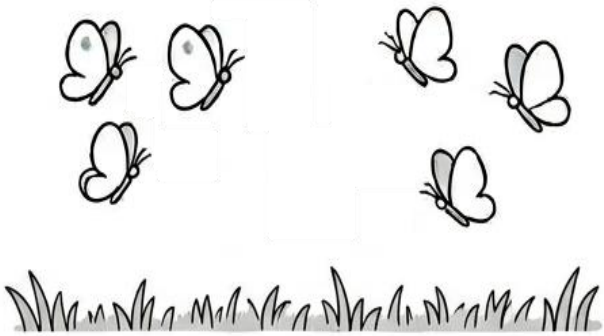

しき　3+3=6

(3)

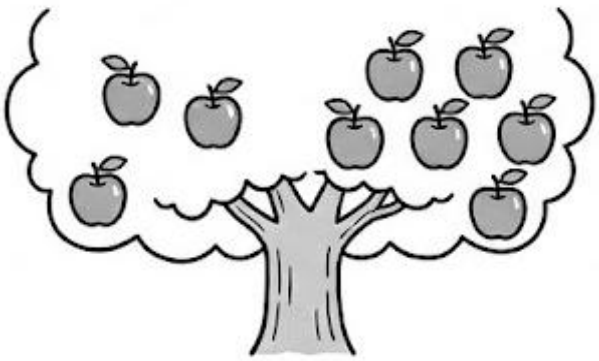

しき　3+6=9

(6)

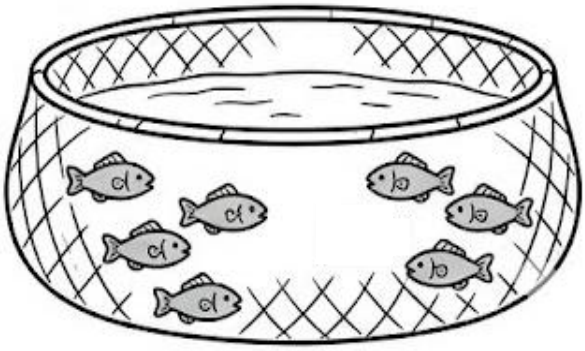

しき　4+3=7

学習プリント無料ダウンロードは ぷりんと365 https://www.print365.net