たしざん1

（10までのたし算 絵から式をたてる）

ねん　くみ　なまえ（　　）

えを みて しきに かきましょう。

(1)

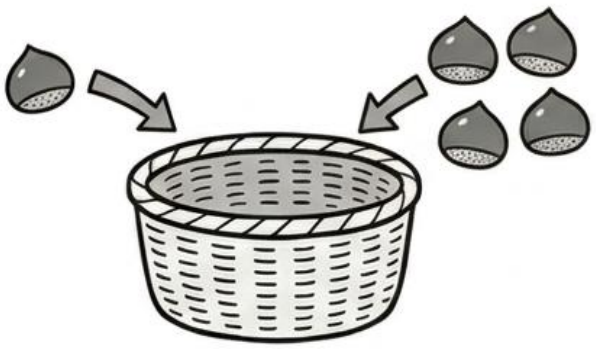

しき ＿＿＿＿＿＿＿＿＿＿

(2)

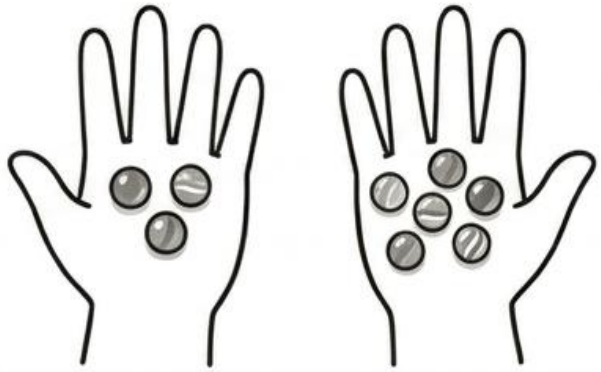

しき ＿＿＿＿＿＿＿＿＿＿

(3)

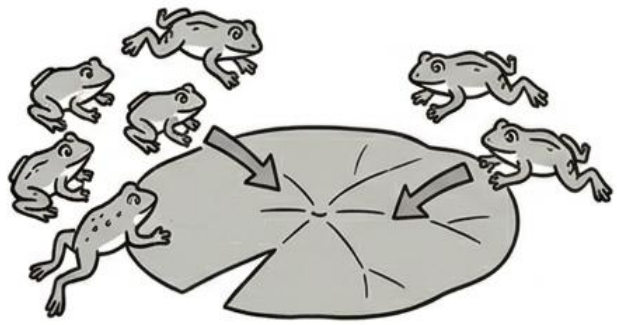

しき ＿＿＿＿＿＿＿＿＿＿

(4)

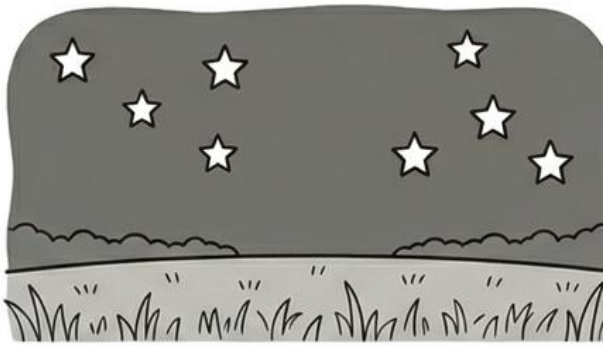

しき ＿＿＿＿＿＿＿＿＿＿

(5)

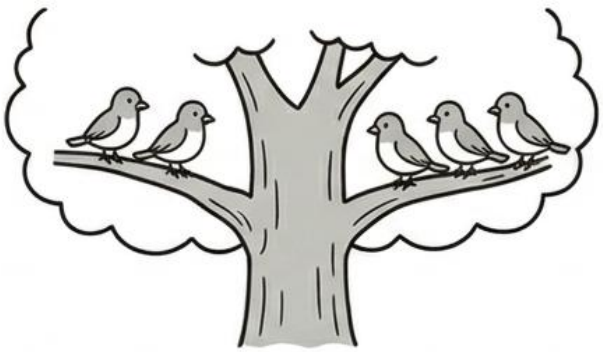

しき ＿＿＿＿＿＿＿＿＿＿

(6)

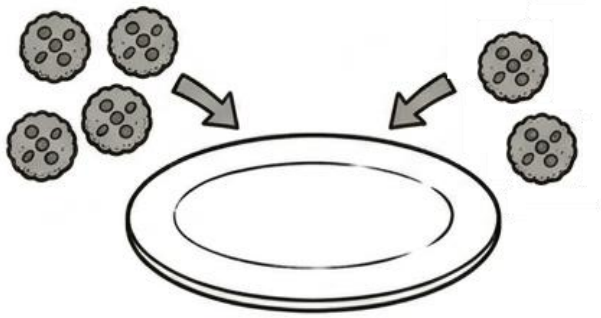

しき ＿＿＿＿＿＿＿＿＿＿

学習プリント無料ダウンロードは ぷりんと365 https://www.print365.net

たしざん1

（10までのたし算 絵から式をたてる）

ねん　くみ　なまえ（　　）

えを　みて　しきに　かきましょう。

(1)

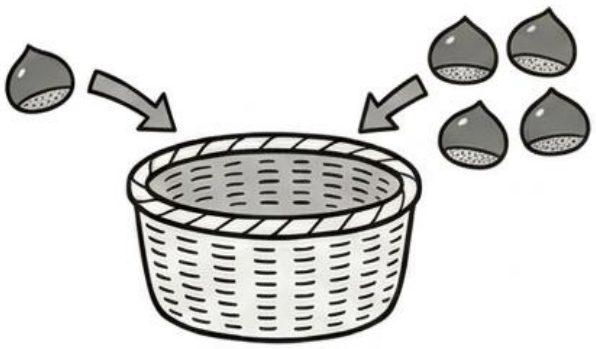

しき　1+4=5

(4)

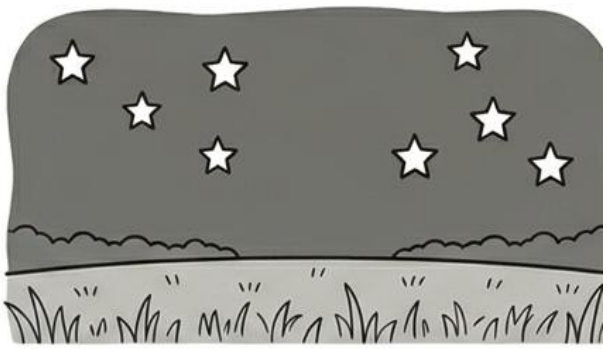

しき　4+4=8

(2)

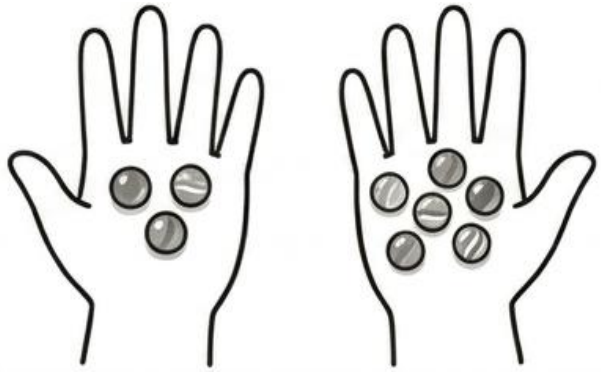

しき　3+6=9

(5)

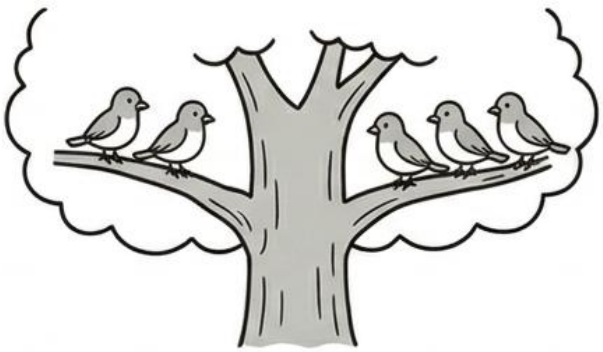

しき　2+3=5

(3)

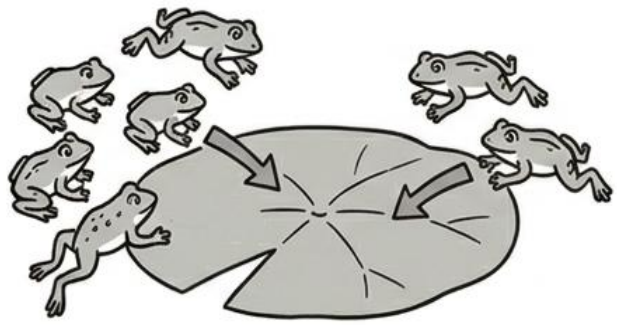

しき　5+2=7

(6)

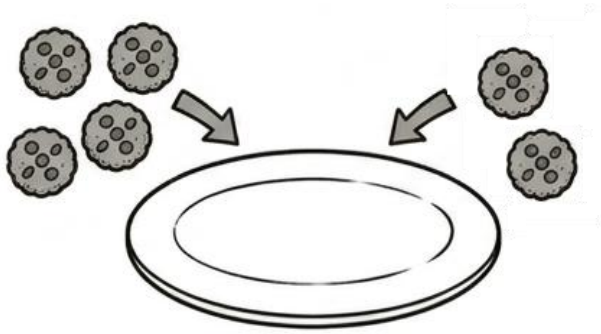

しき　4+2=6

学習プリント無料ダウンロードは ぷりんと365 https://www.print365.net